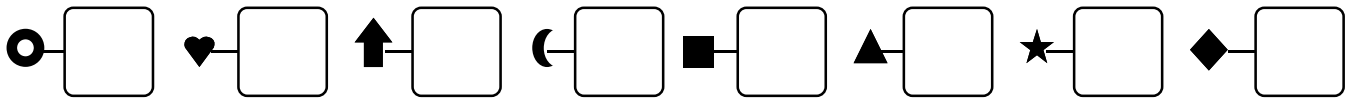
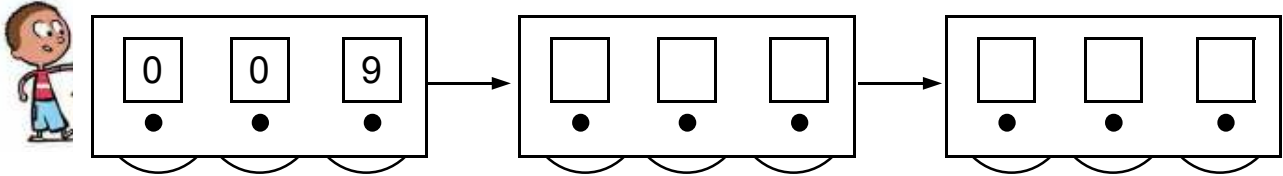


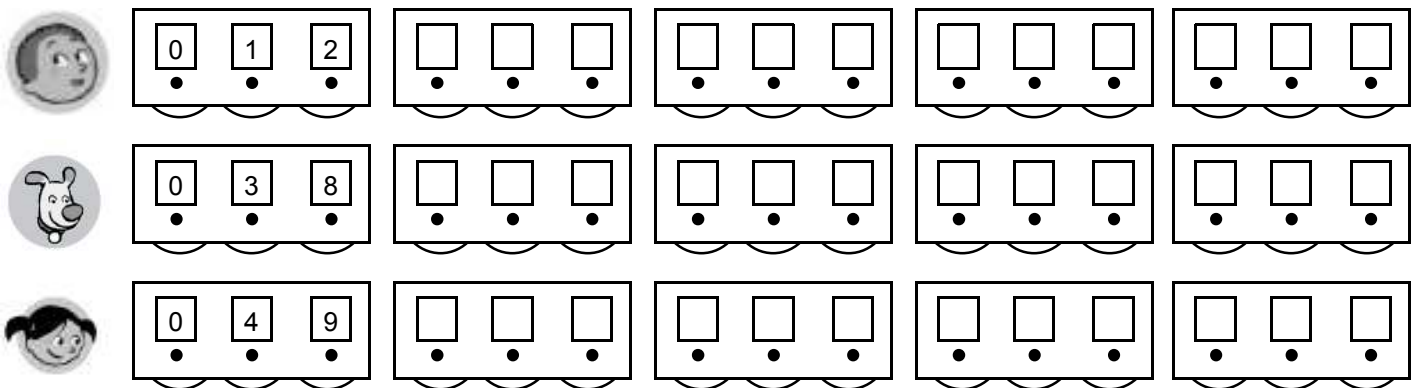
1 - **Écris** les nombres dictés :




2 - Arthur avance son compteur de 1 en 1. **Complète** :




3 - Arthur, Zoé et Gribouille avancent leurs compteurs de 1 en 1. **Complète** :



4 - Arthur avance son compteur de 10 en 10. **Complète** :



5 - Zoé avance son compteur de 2 en 2. **Complète** :



6 - **Continue** :

