Date ……

1 -

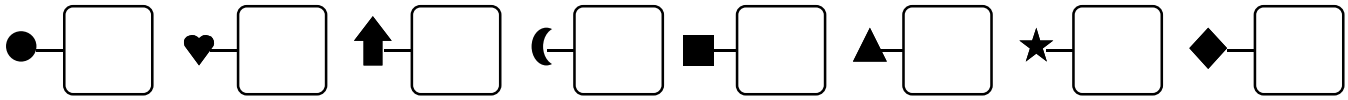

Écris les nombres dictés :

2 -

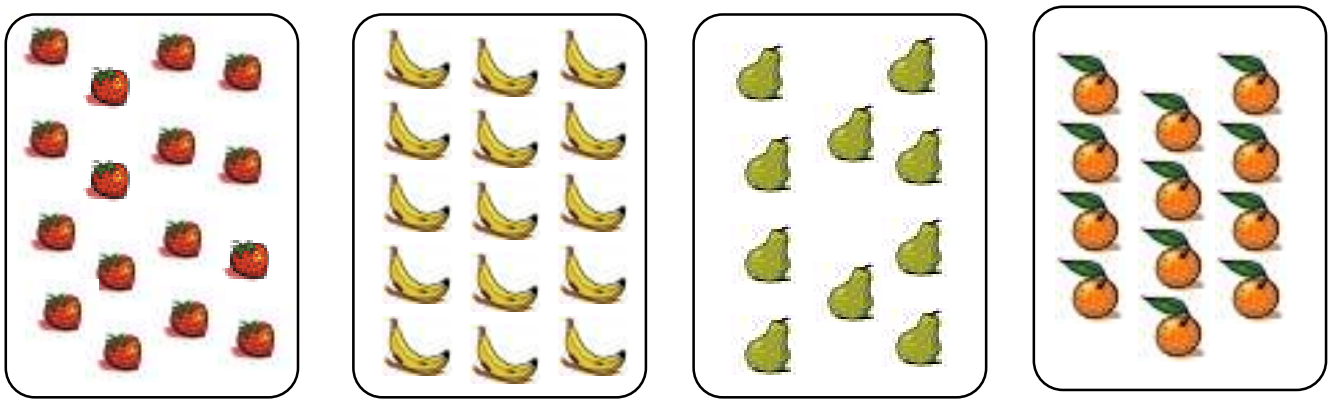

Entoure la carte qui a le plus de dessins :

Trace une croix sous la carte qui a le moins de dessins :

3 -

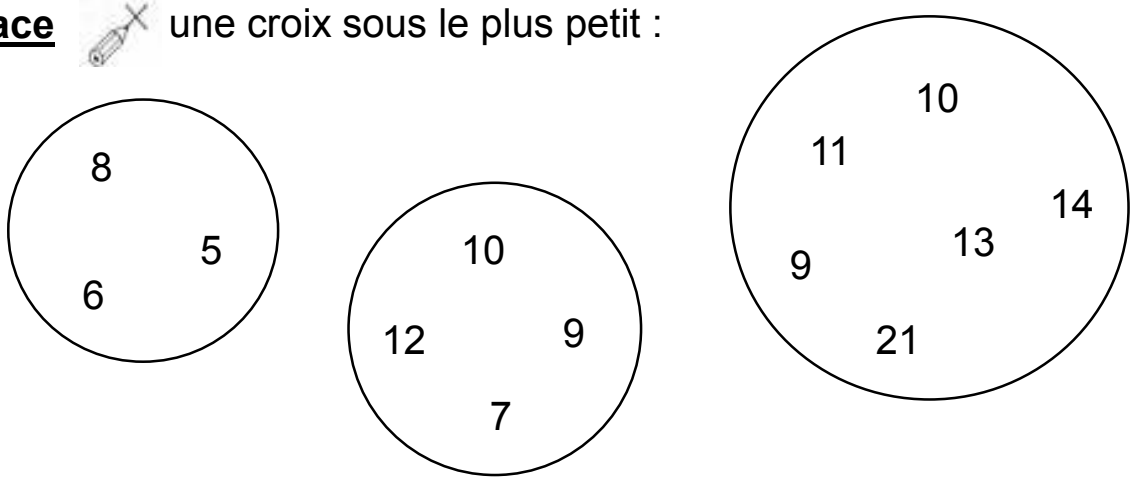

Entoure le plus grand nombre de chaque bulle :

Trace une croix sous le plus petit :

4 -

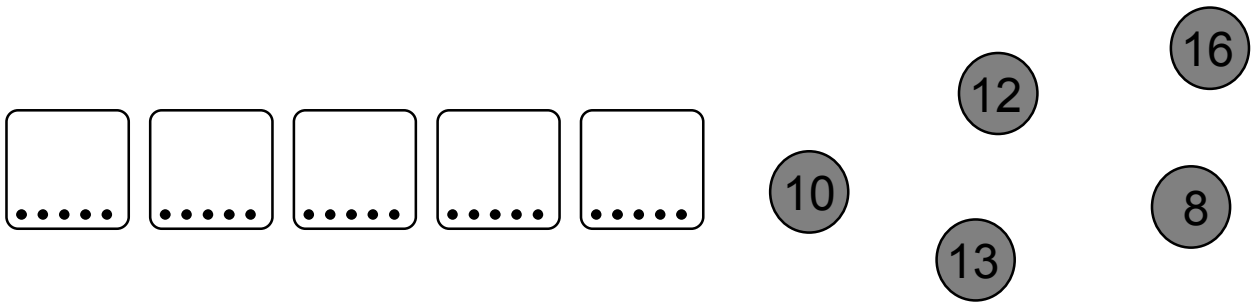

Écris les nombres sur les cartes du plus petit au plus grand :